1 SAYISI

FLASH KARTLARI VE SLAYT GÖSTERİSİ

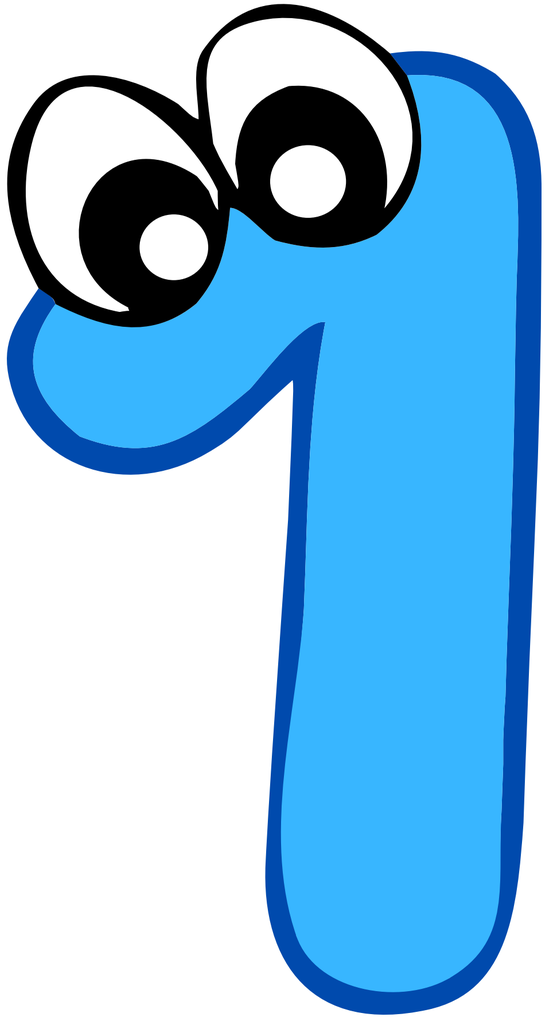

annenin okulu

1 Türk Bayrağı

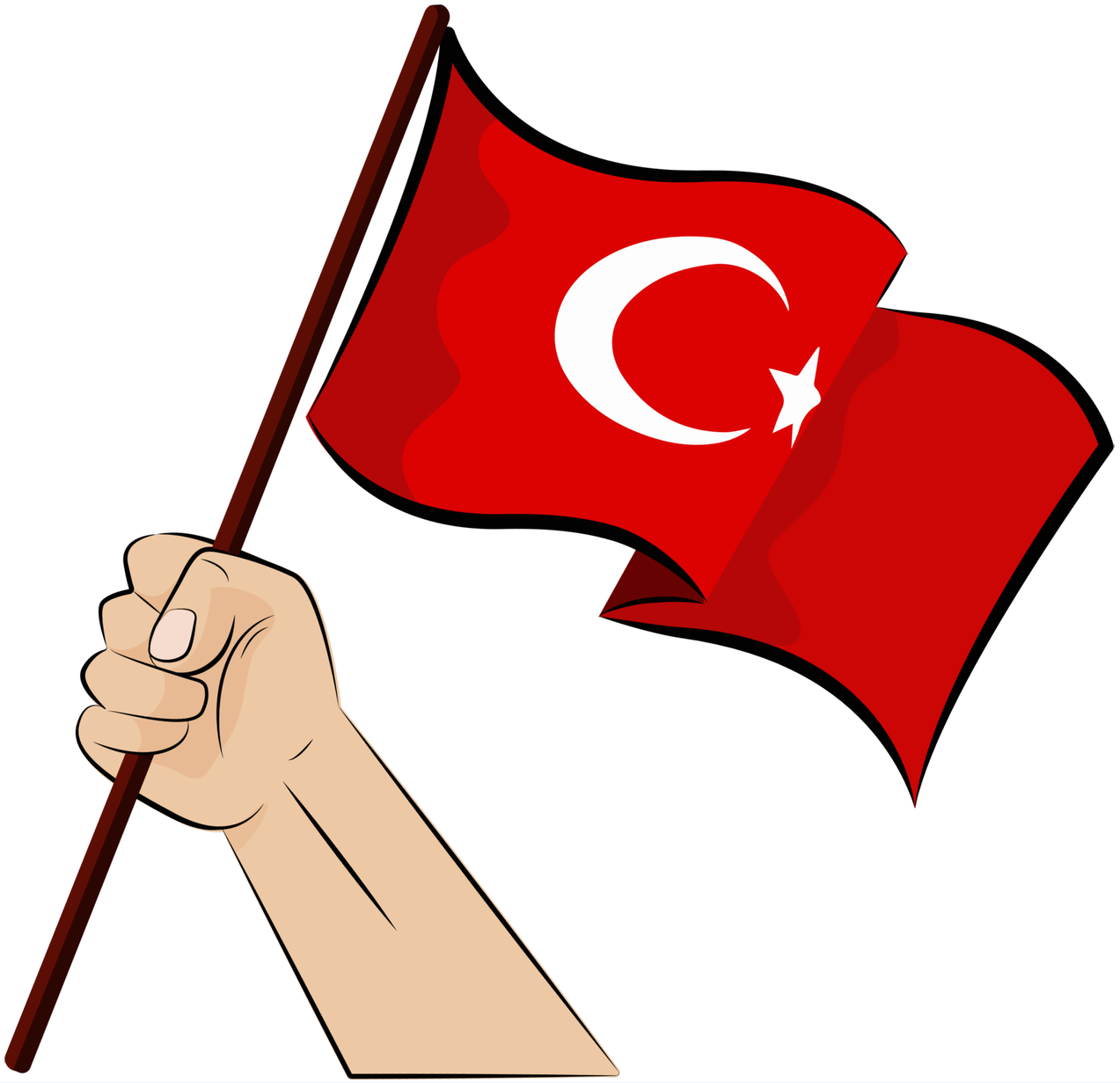

annenin okulu

1 Araba

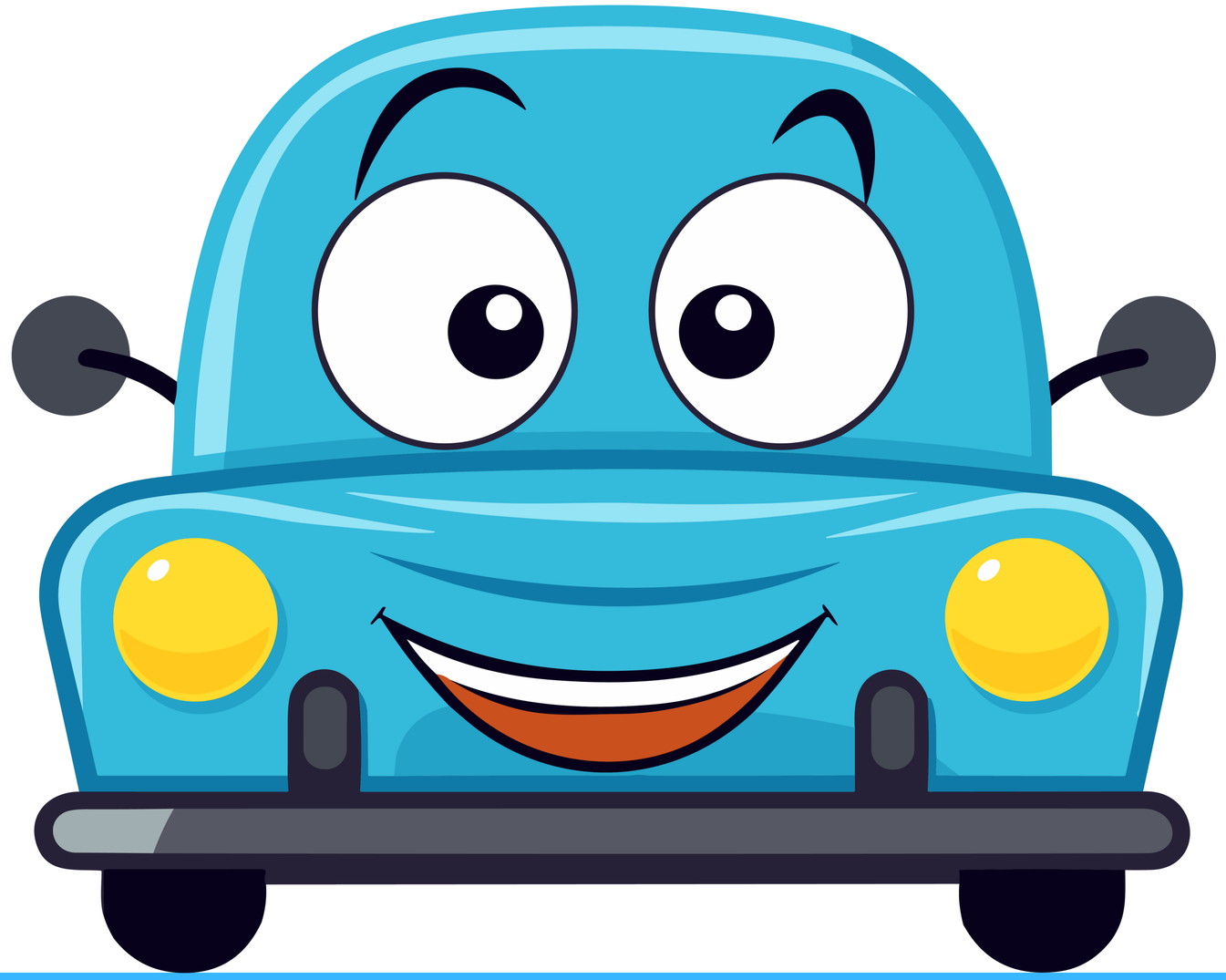

annenin okulu

1 Ördek

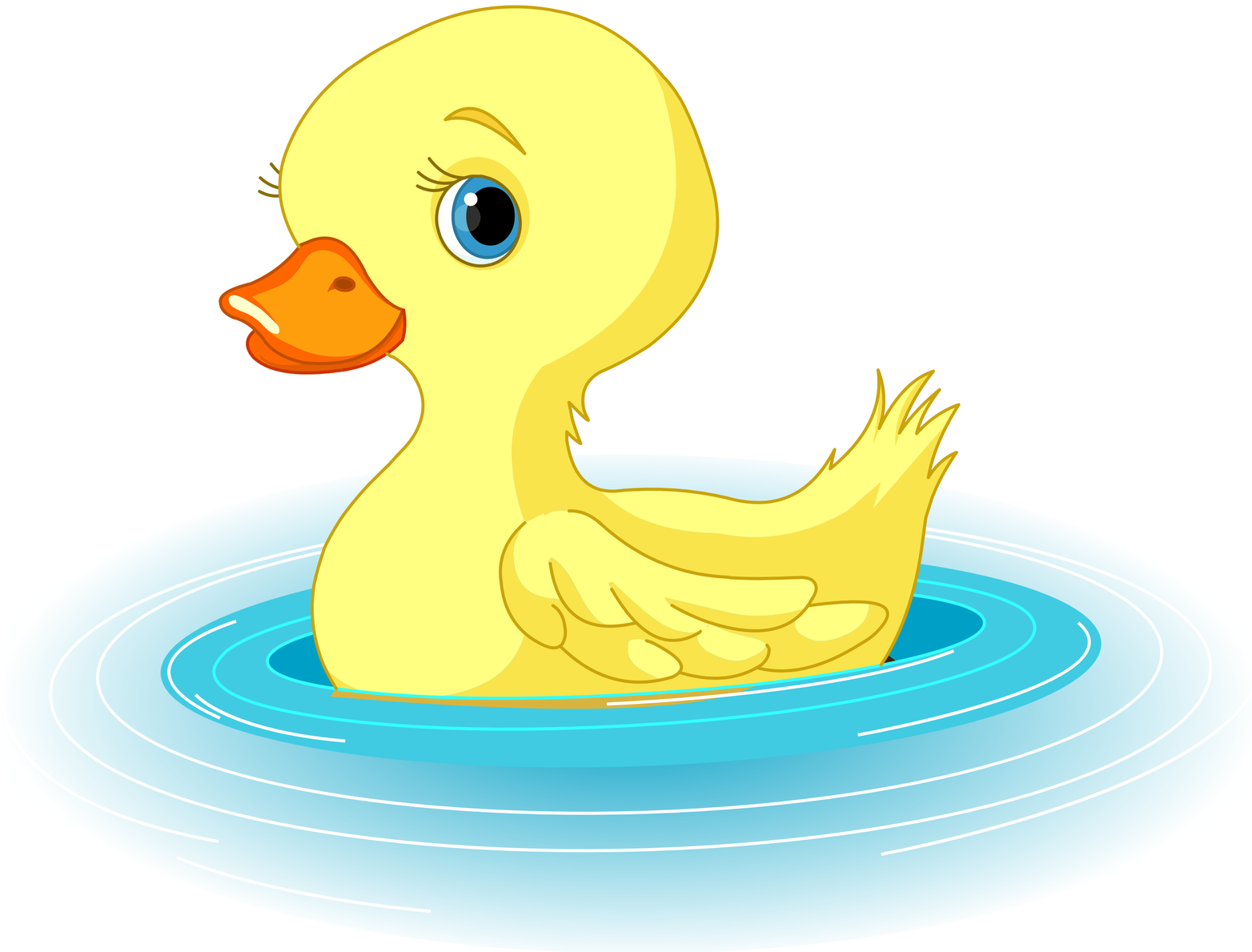

annenin okulu

1 Kurbağa

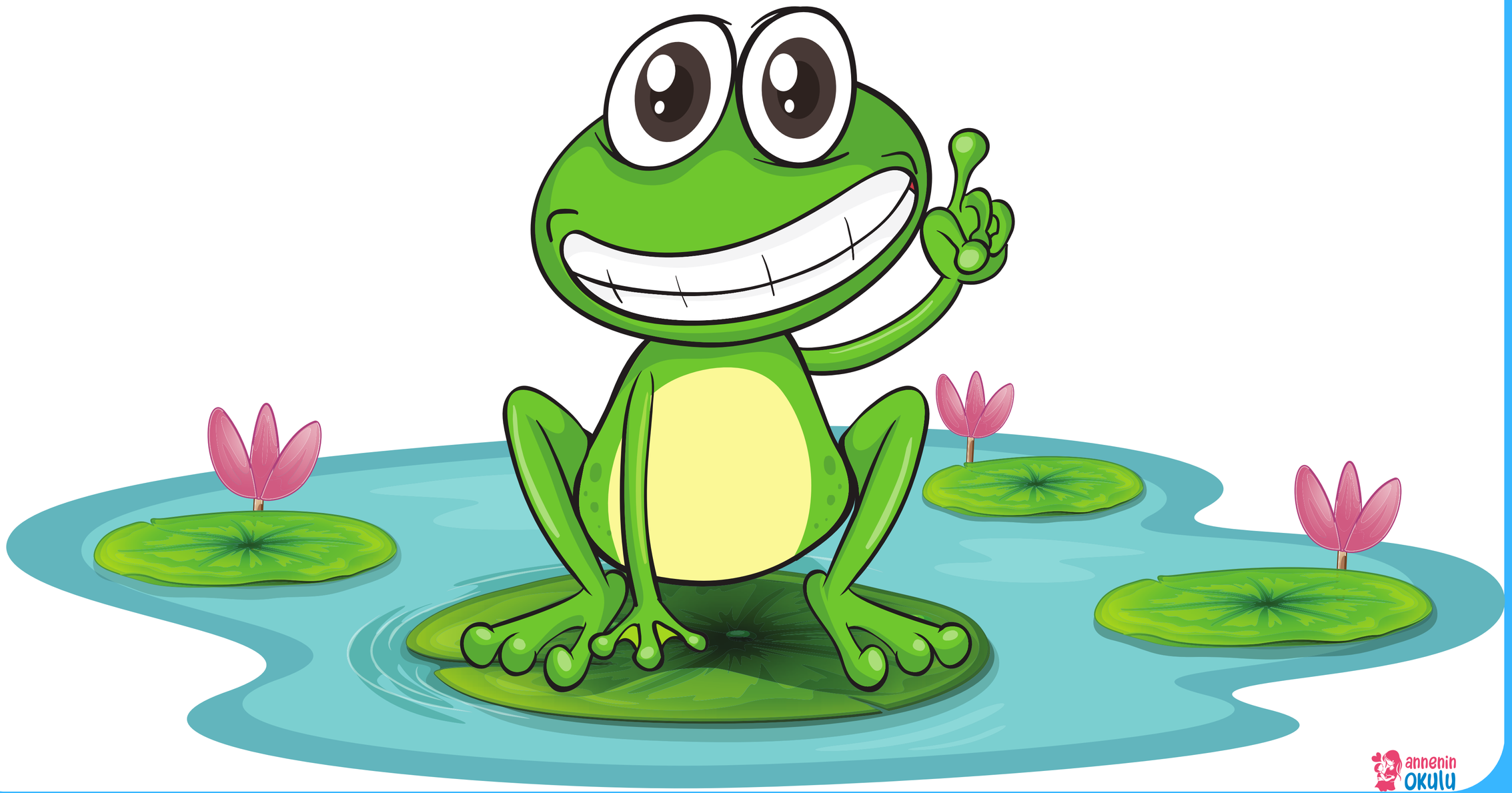

annenin okulu

1 Çanta

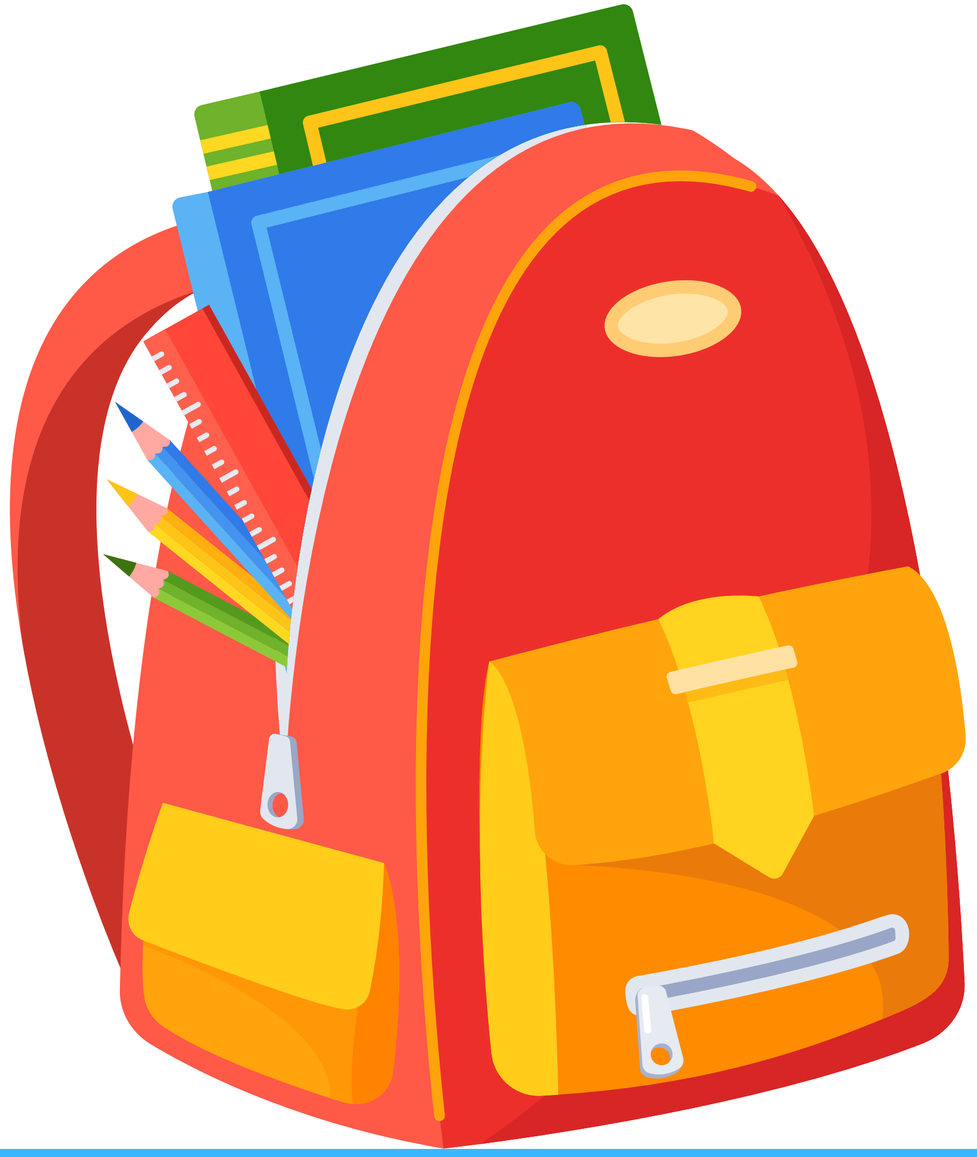

annenin okulu

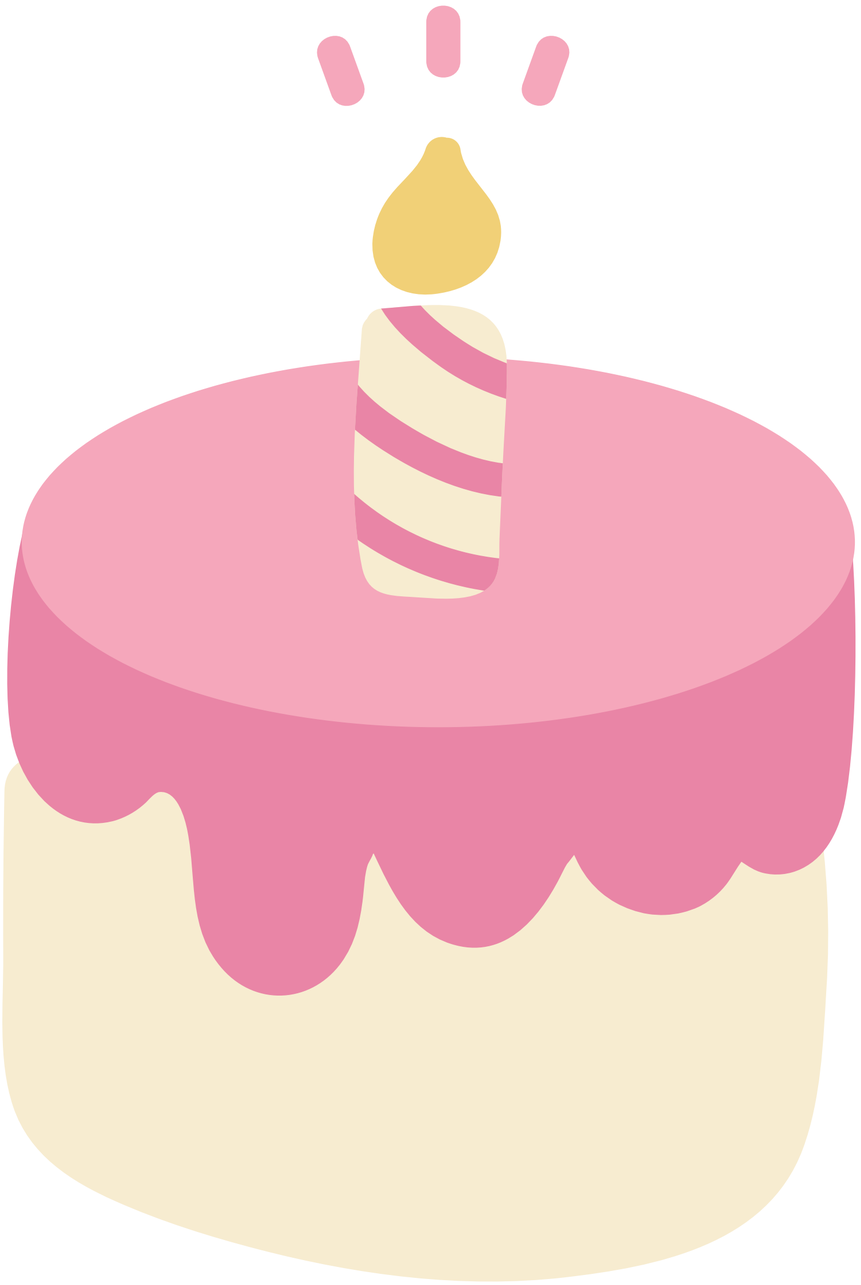

1 Pastanın üzerinde kaç tane mum var?

annenin okulu

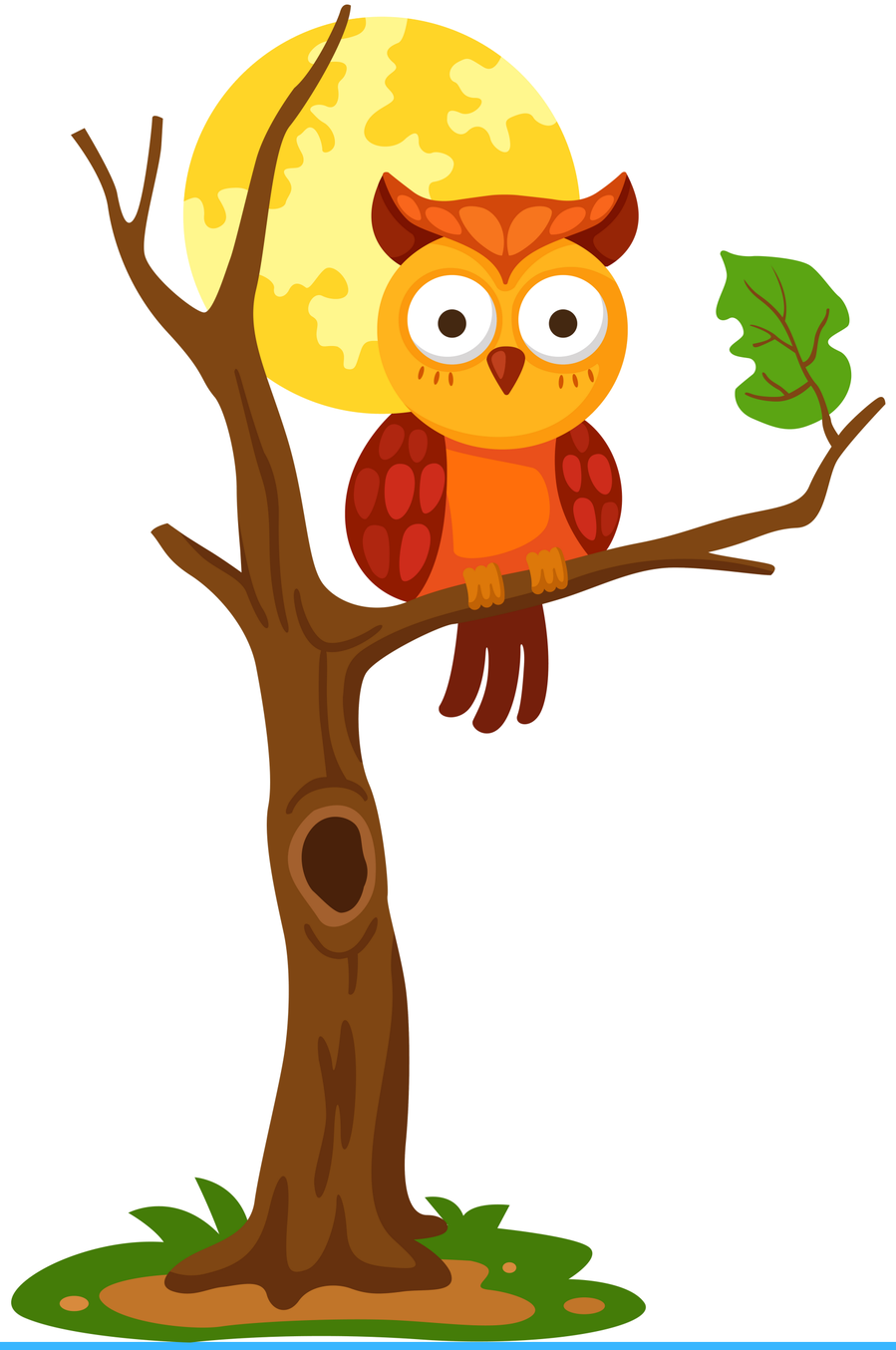

1 Ağacın dalında kaç tane baykuş var?

annenin okulu

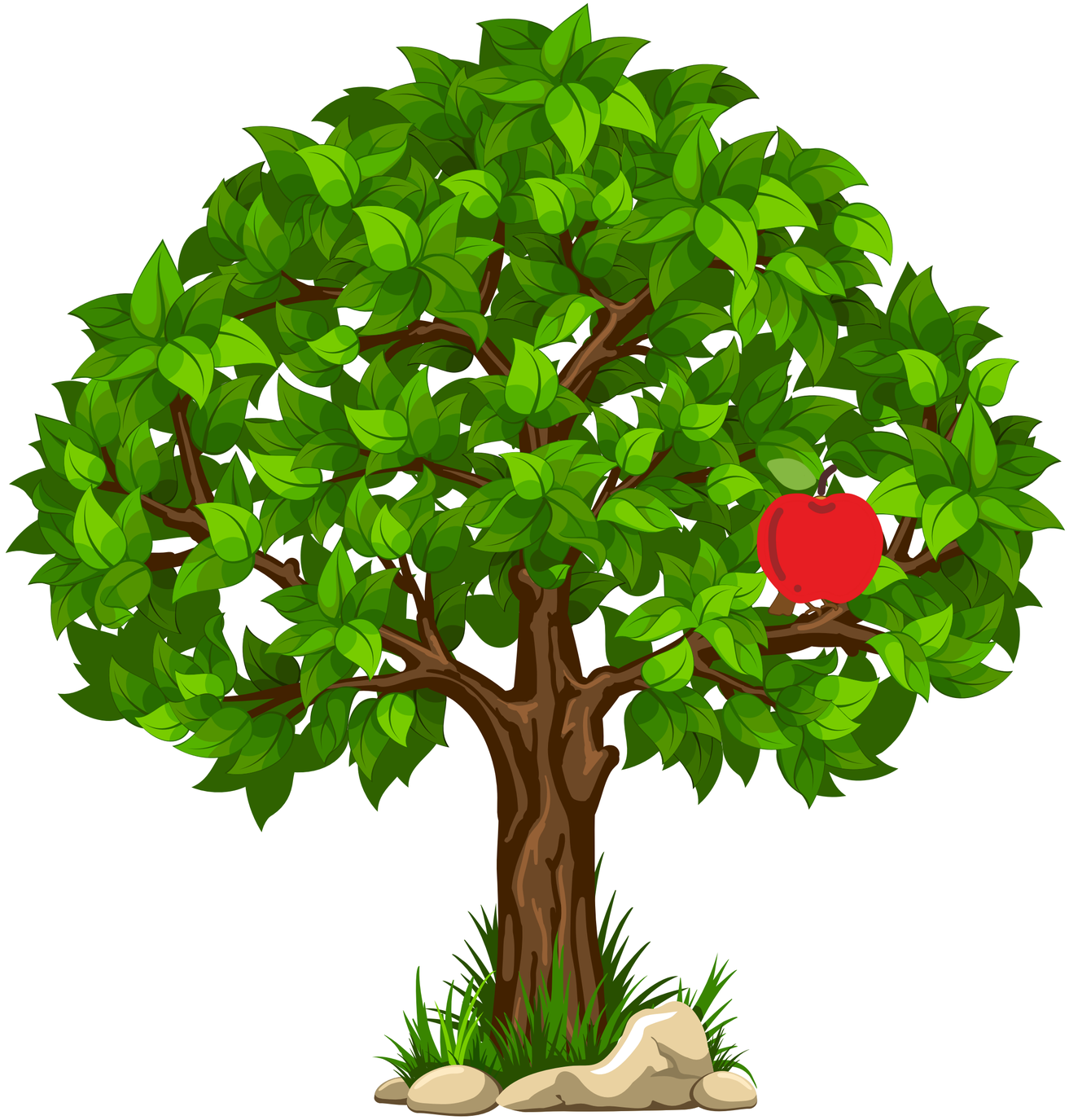

1 Ağaçta kaç tane elma var?

annenin okulu

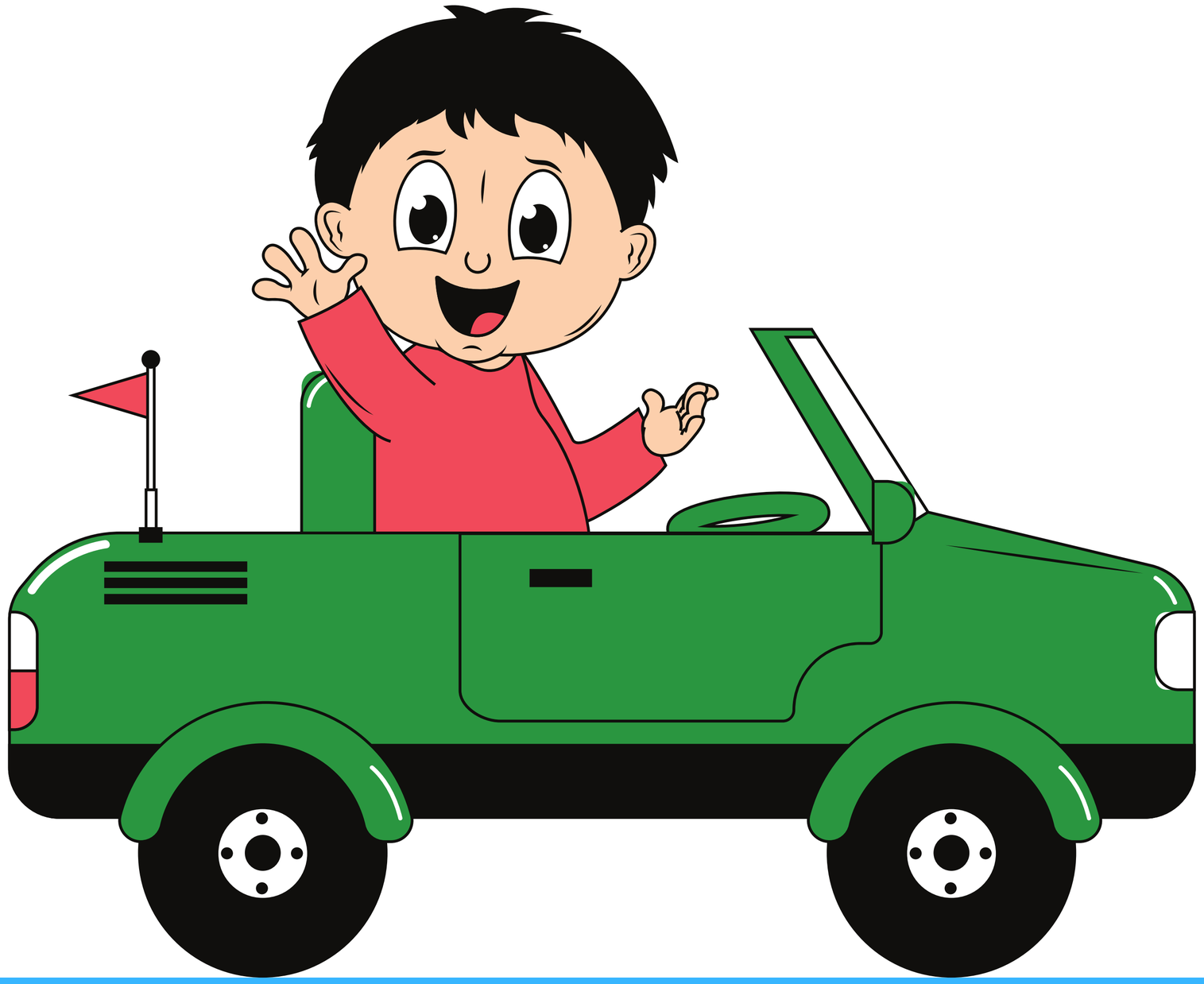

1 Arabada kaç kişi var?

annenin okulu

Aşağıda 1 tane olanları bulur musun?

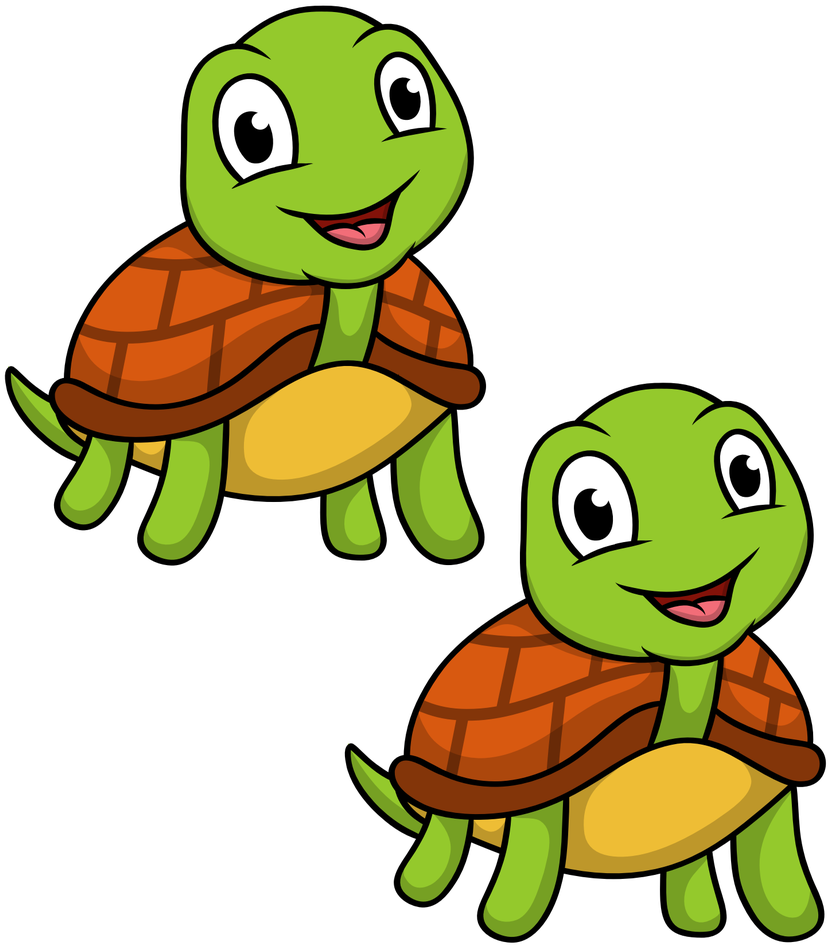

1

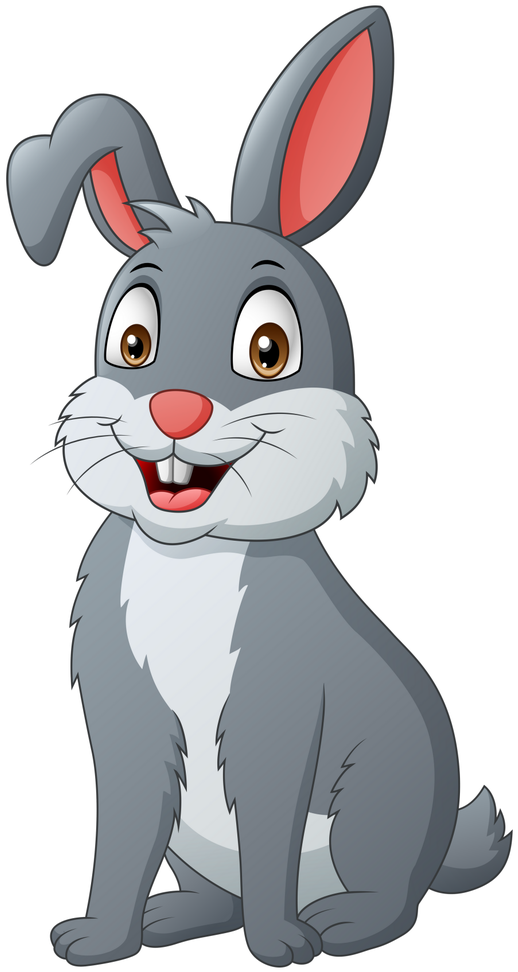

2

annenin okulu

Aşağıda 1 tane olanları bulur musun?

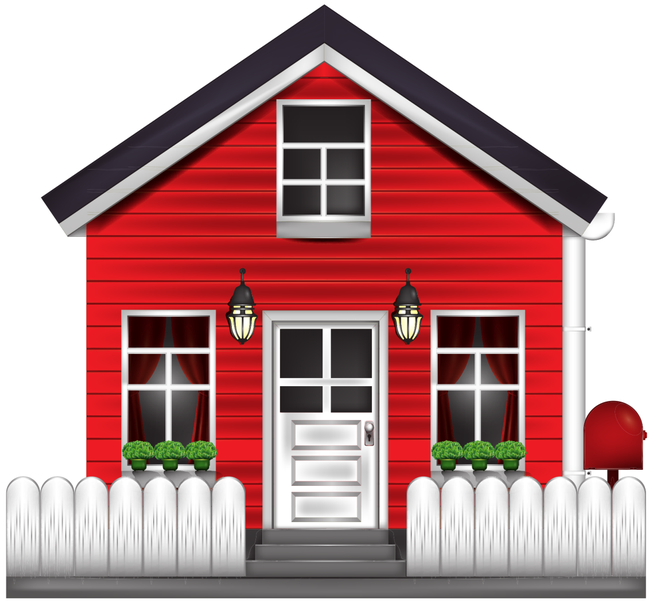

1

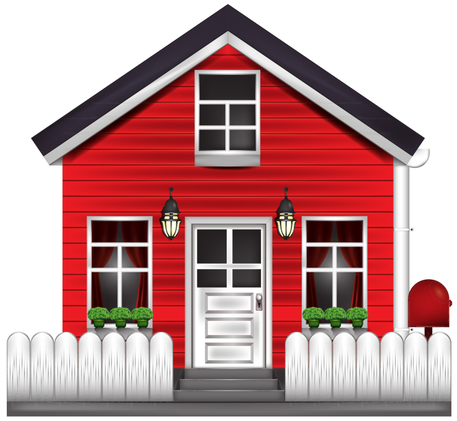

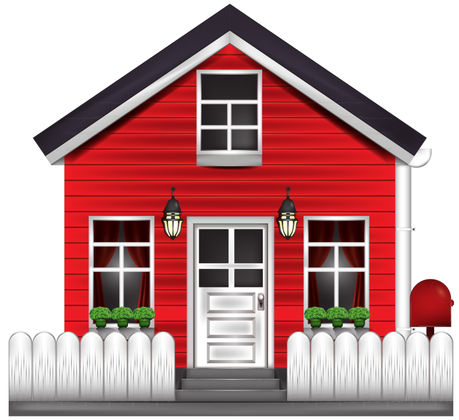

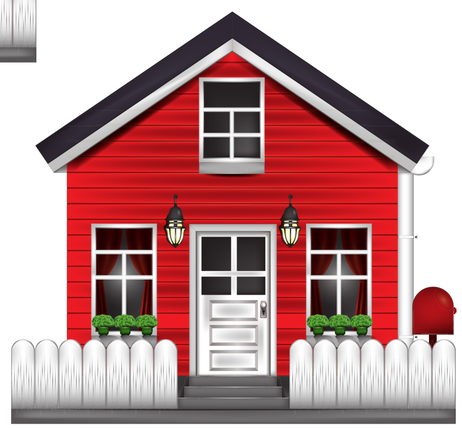

2

annenin okulu

Aşağıda 1 tane olanları bulur musun?

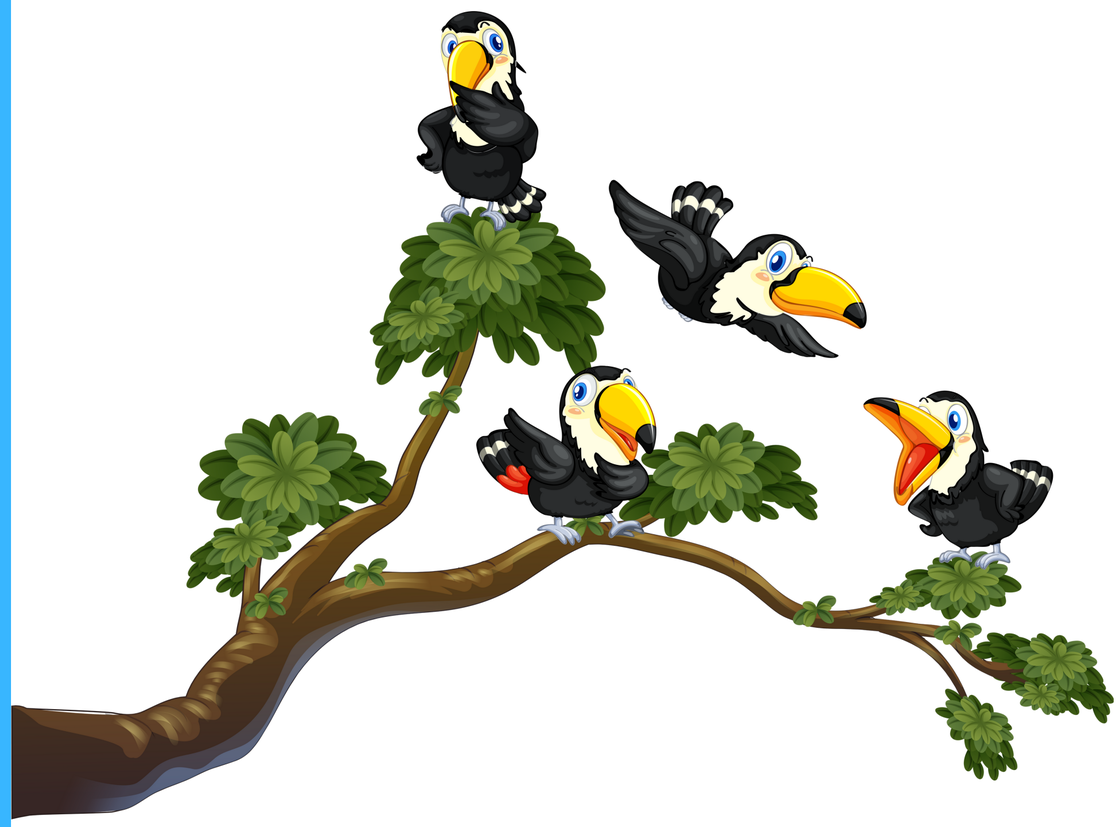

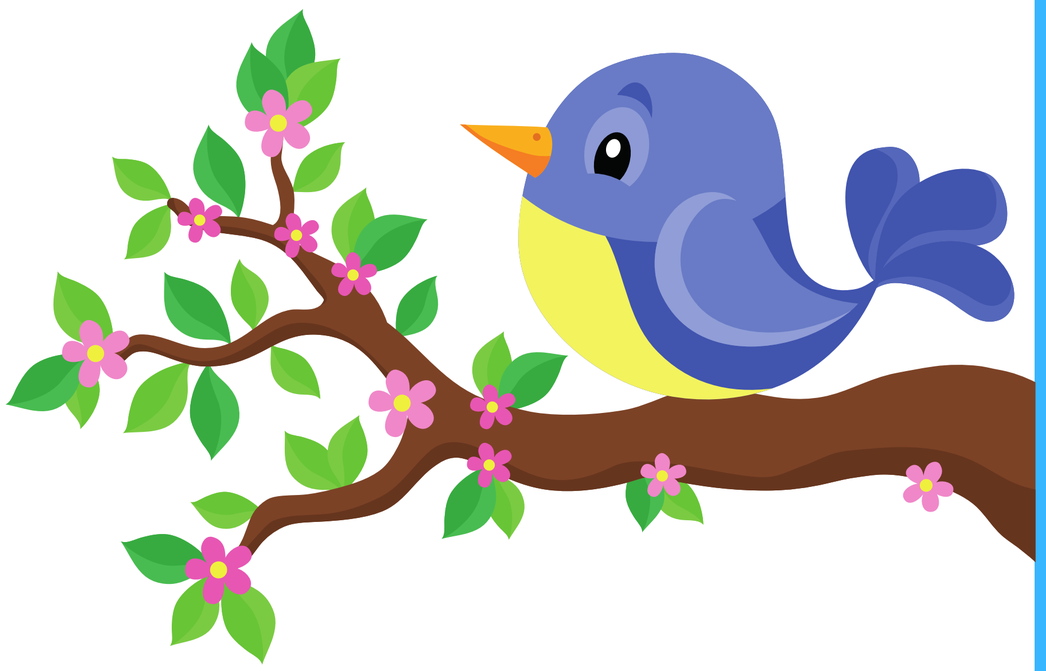

1

2

annenin okulu

Aşağıda 1 tane olanları bulur musun?

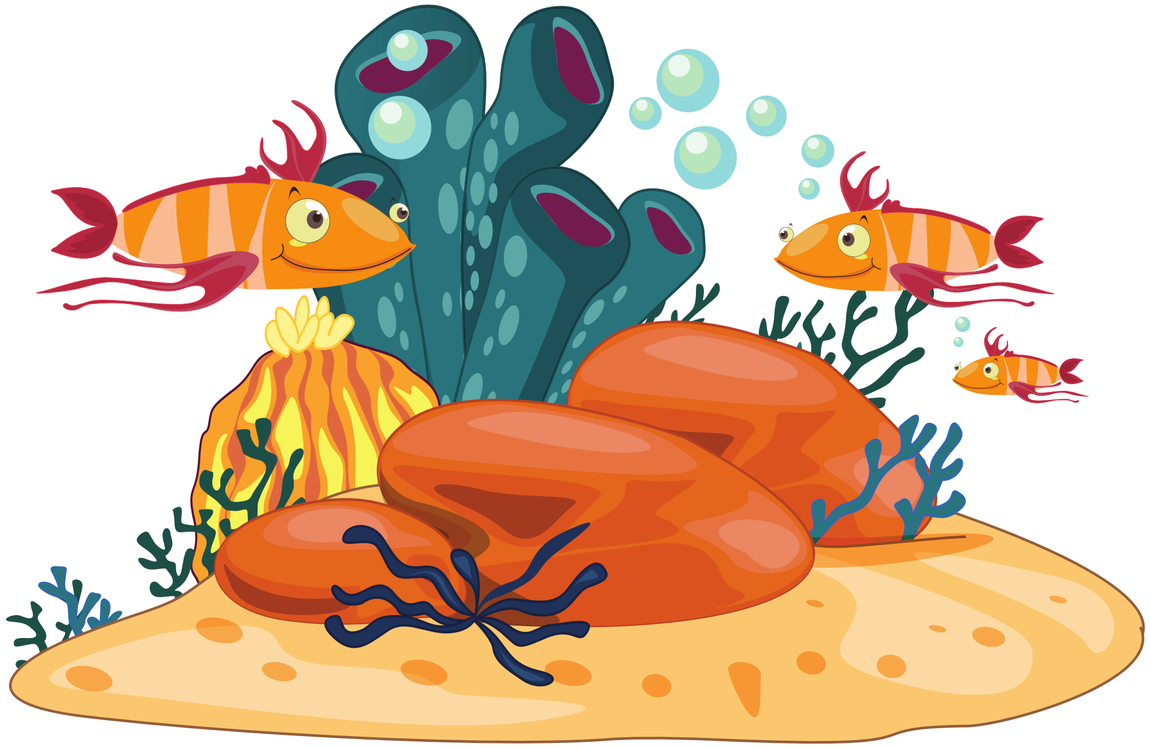

1

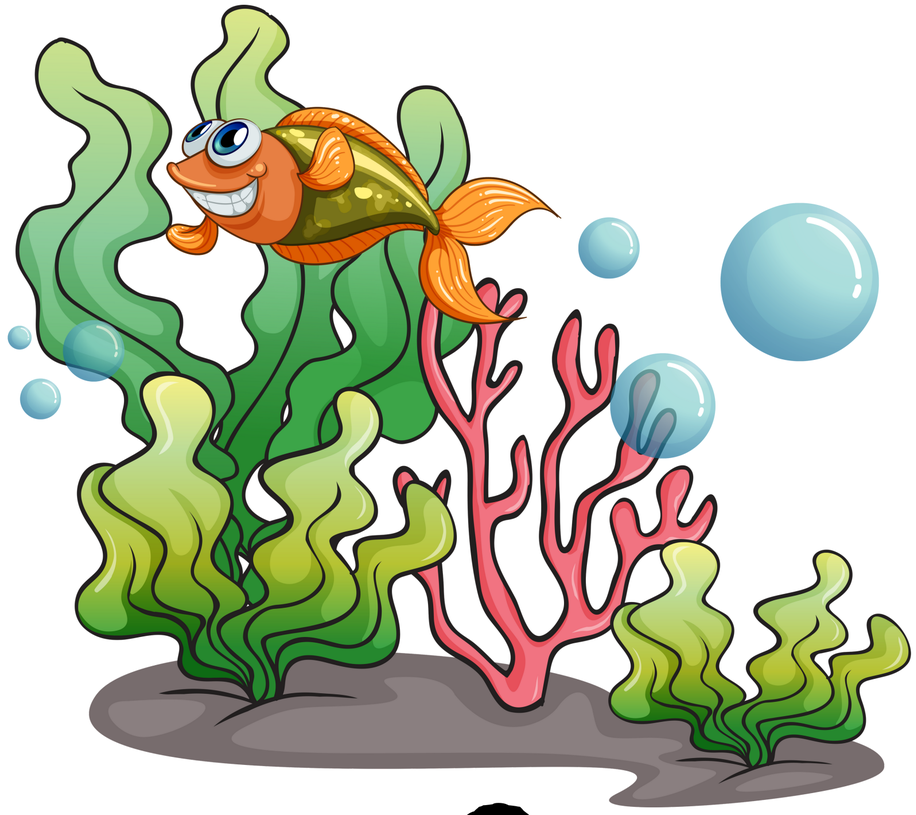

2

annenin okulu

Aşağıda 1 tane olanları bulur musun?

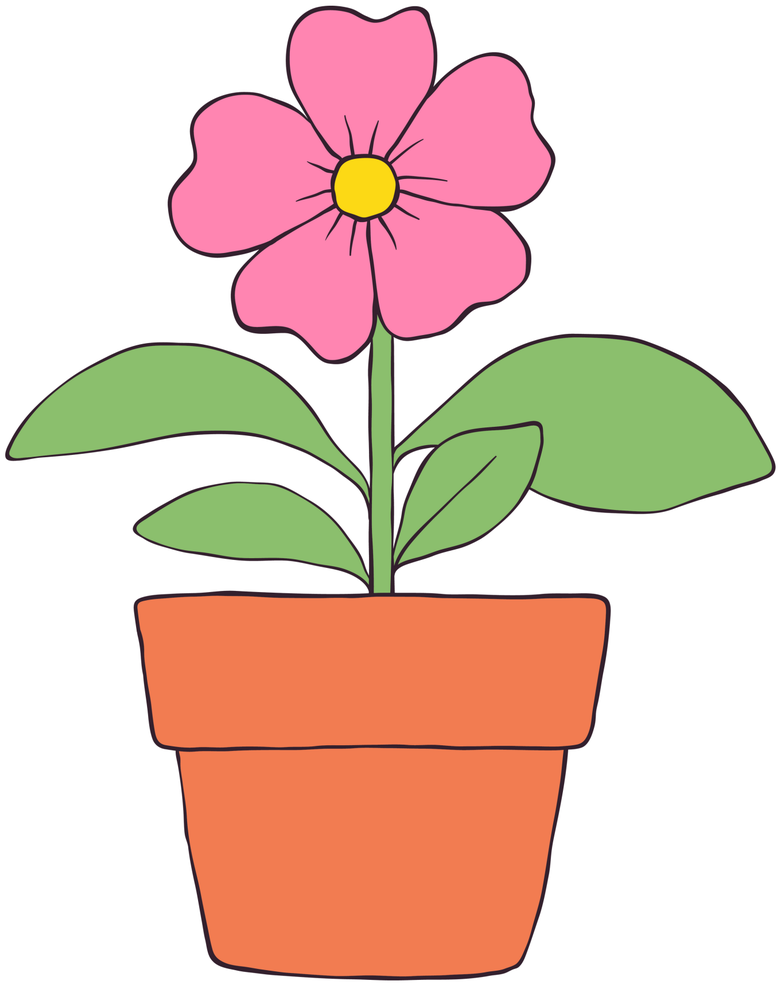

1

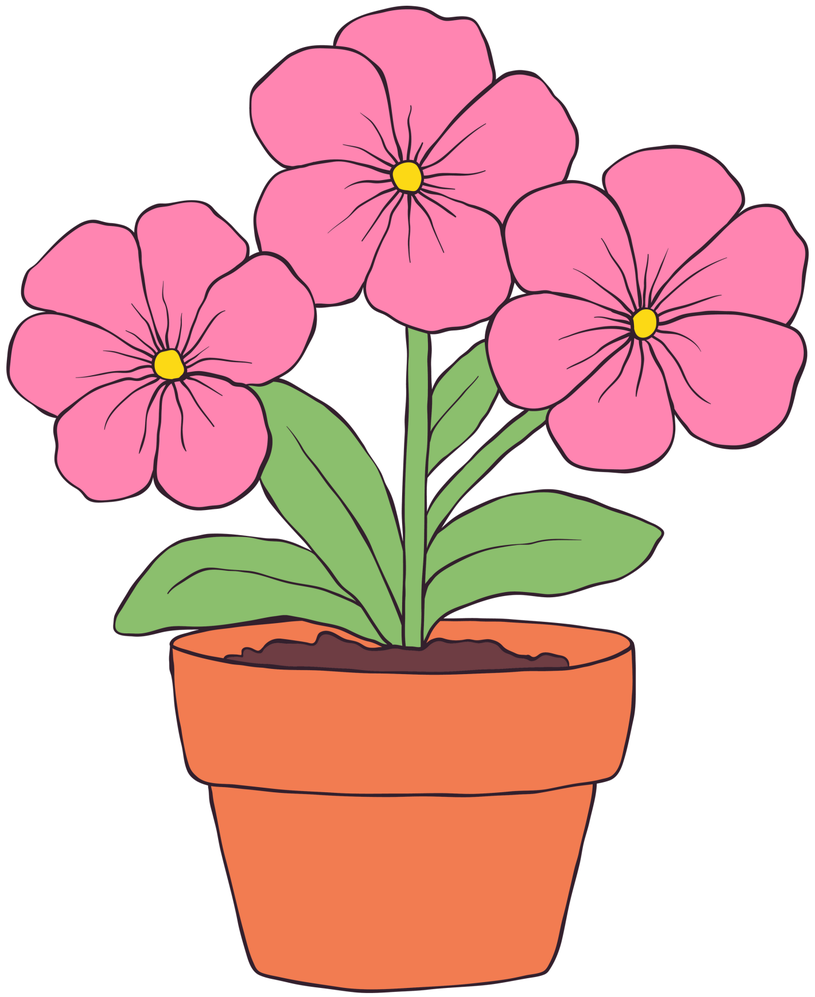

2

annenin okulu